

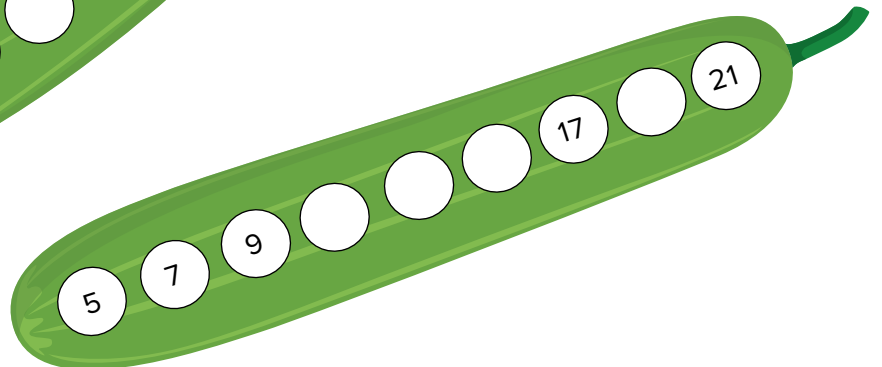

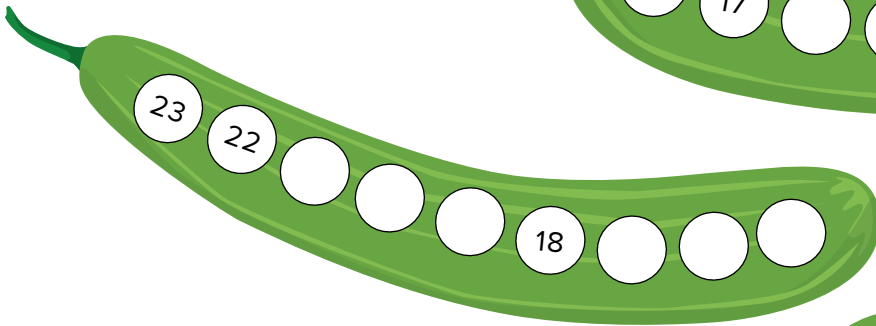


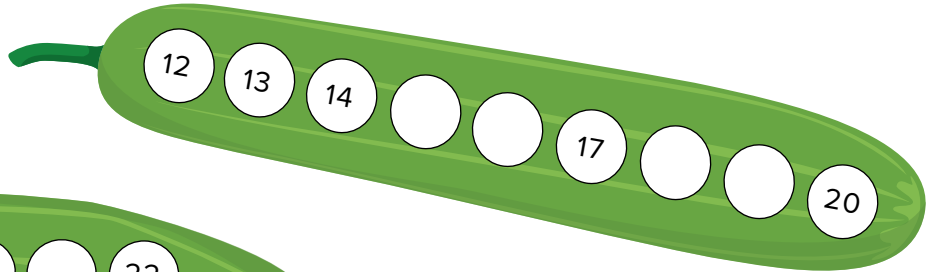


Die Gurke

Name: _____

Gurkenrechnungen - Zahlen bis 30

1. Wie geht es weiter? Trage die fehlenden Zahlen in die Gurke ein.





Die Gurke

Gurkenrechnungen - Zahlen bis 30

2. Zähle in Zweierschritten vor und zurück.

0,2, _____

30,28, _____

3. Kennzeichne alle geraden Zahlen gelb, alle ungeraden blau.

